Mapová teorie 5

Pulci

2019/2020

Jméno: ..... Datum: .....

1	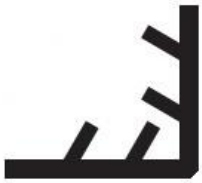	A	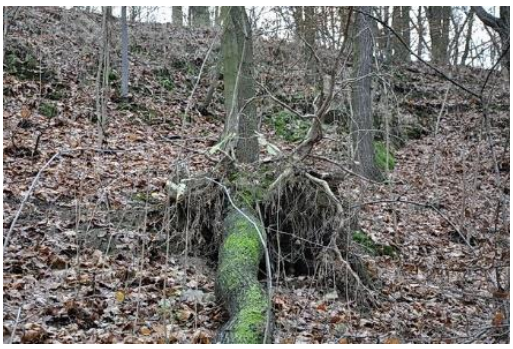
2	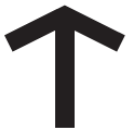	B	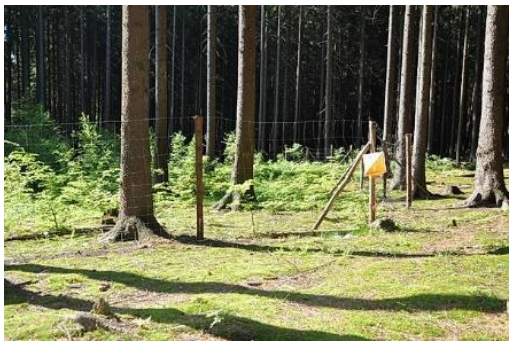
3	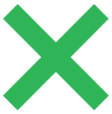	C	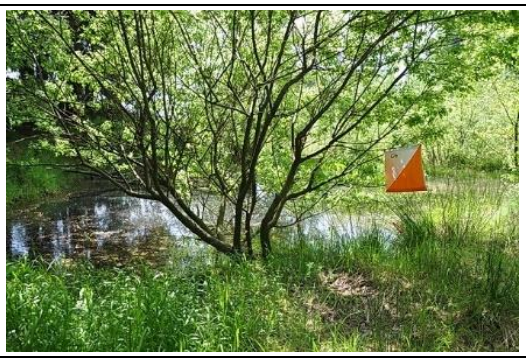
4	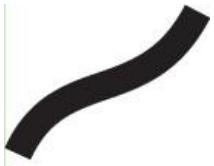	D	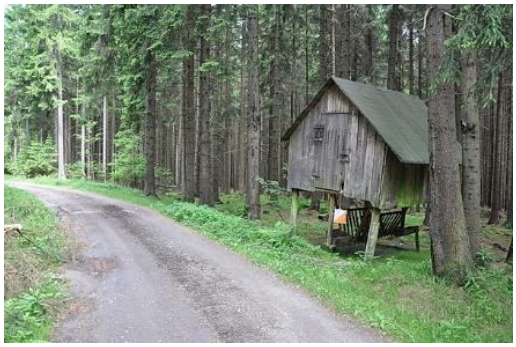
5	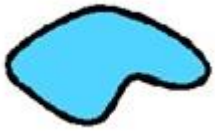	E	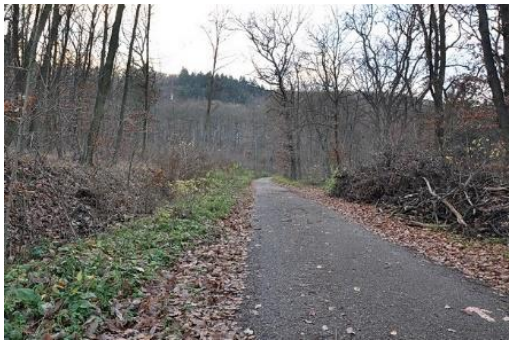

2a.

Nakresli postupy

2b.

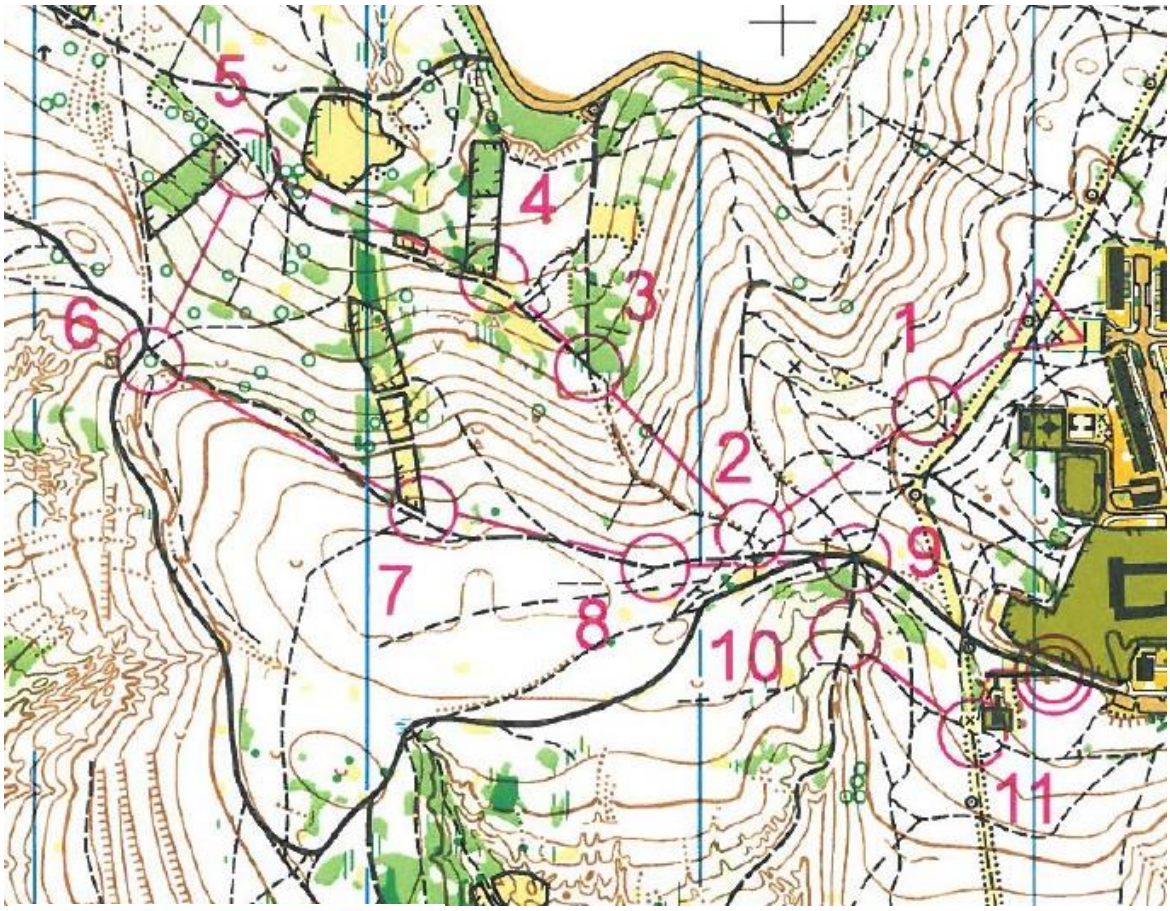

Kde budete kontroly hledat?

H10			2,1 km			75 m	
▷							
1	79						
2	33						
3	74						
4	80						
5	75				0,5		
6	34						
7	73						
8	97						
9	102						
10	50						
11	100						
120 m							

3. Postupujte z červených značek cestou podle světových stran:

1. S S V J Z
2. J J V S S
3. J J V
4. Z S S V
5. J J

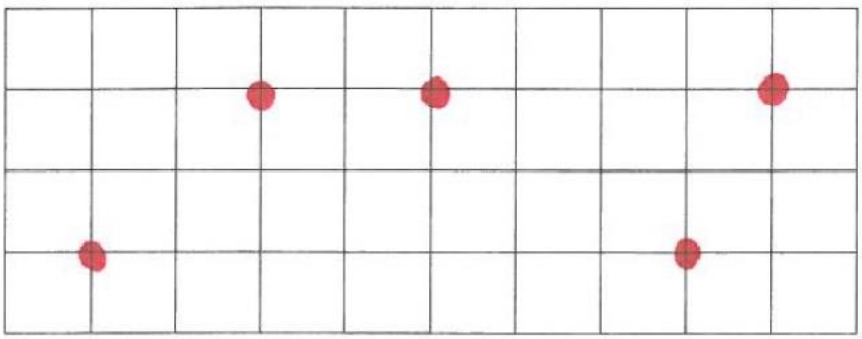