SK BRNO ŽABOVŘESKY

MAPOVÁ TEORIE

1. března 2022

ŽÁCI 2

1. Poznej mapové piktogramy (popisy kontrol).

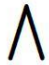		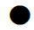	
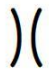		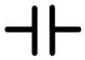	
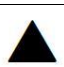		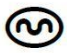	
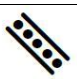		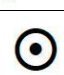	
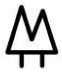		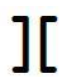	
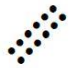		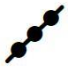	
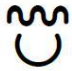		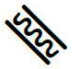	
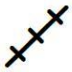		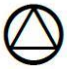	
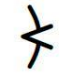		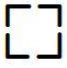	

2.

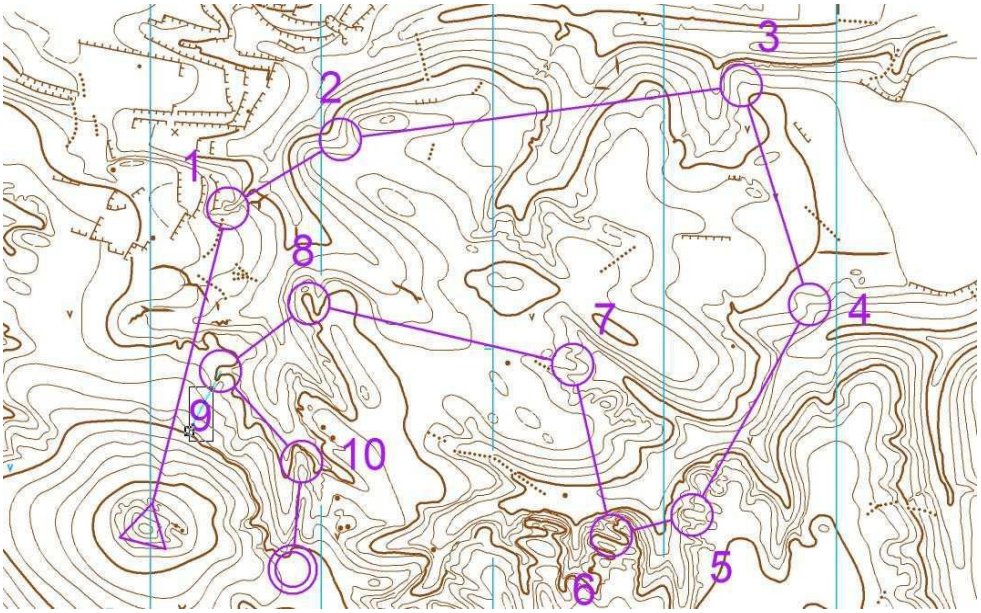

Urči, zda kontrola leží v údolíčku nebo na hřbetě („U“ = údolíčko, „H“ = hřbet).

Selská rokle, 1:10 000, ekvidistance 5m

3.

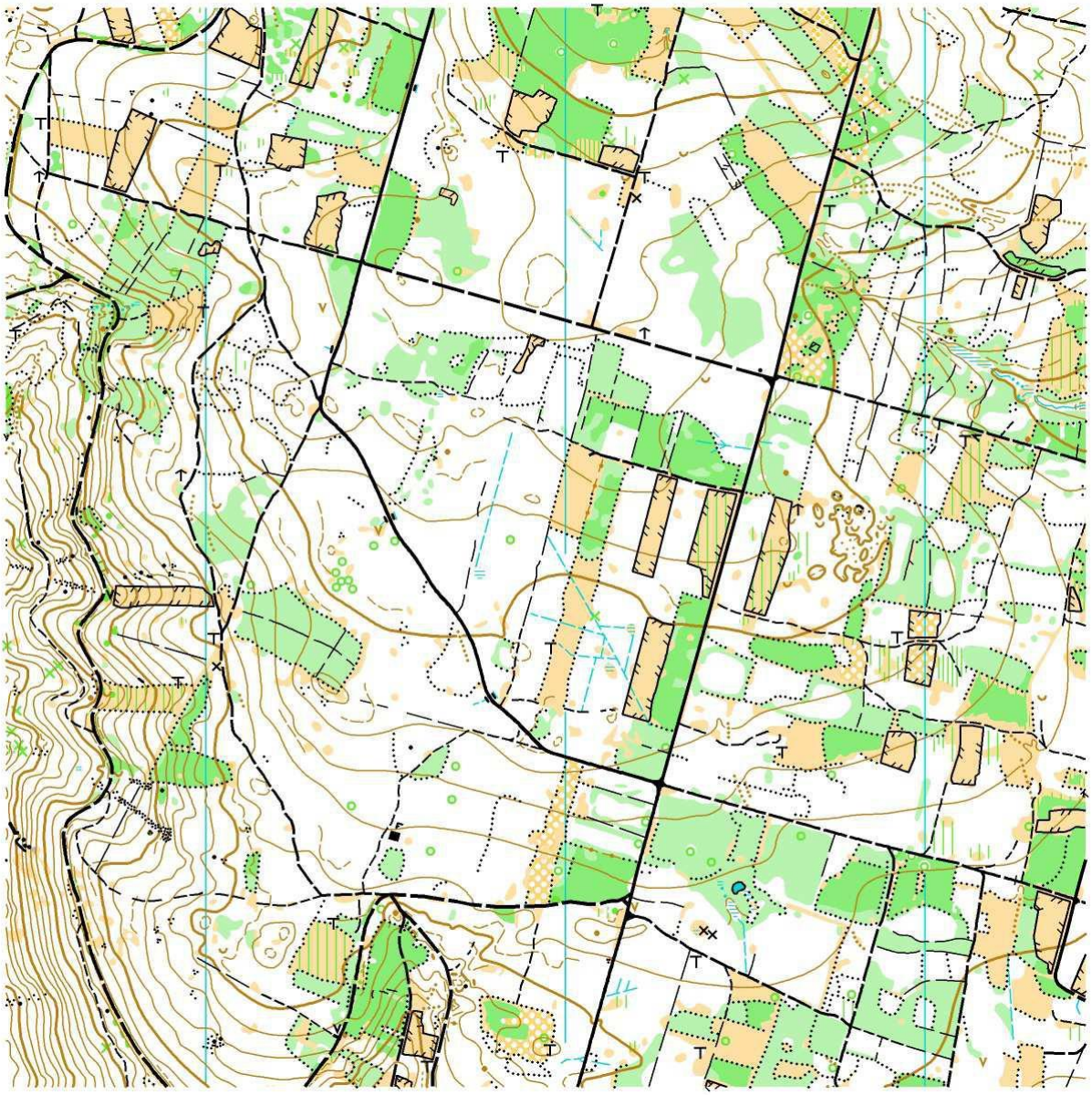

Prohlédni si 1 minutu vzorovou mapu s 8 kontrolami a potom tyto kontroly překresli na správná místa v mapě.

Kramolín, 1 : 10 000, ekvidistance 5m

4. Přiřaď mapu k obrázku a doplň pitkogramy kontrol.

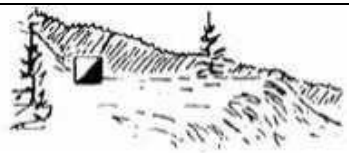	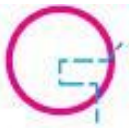	A
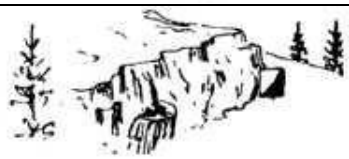	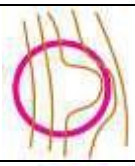	B
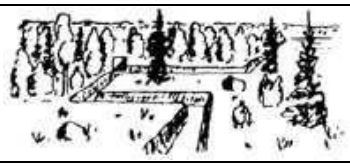	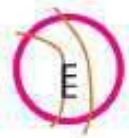	C