SK BRNO ŽABOVŘESKY

MAPOVÁ TEORIE

25. listopadu 2024

ŽÁCI 2

1.

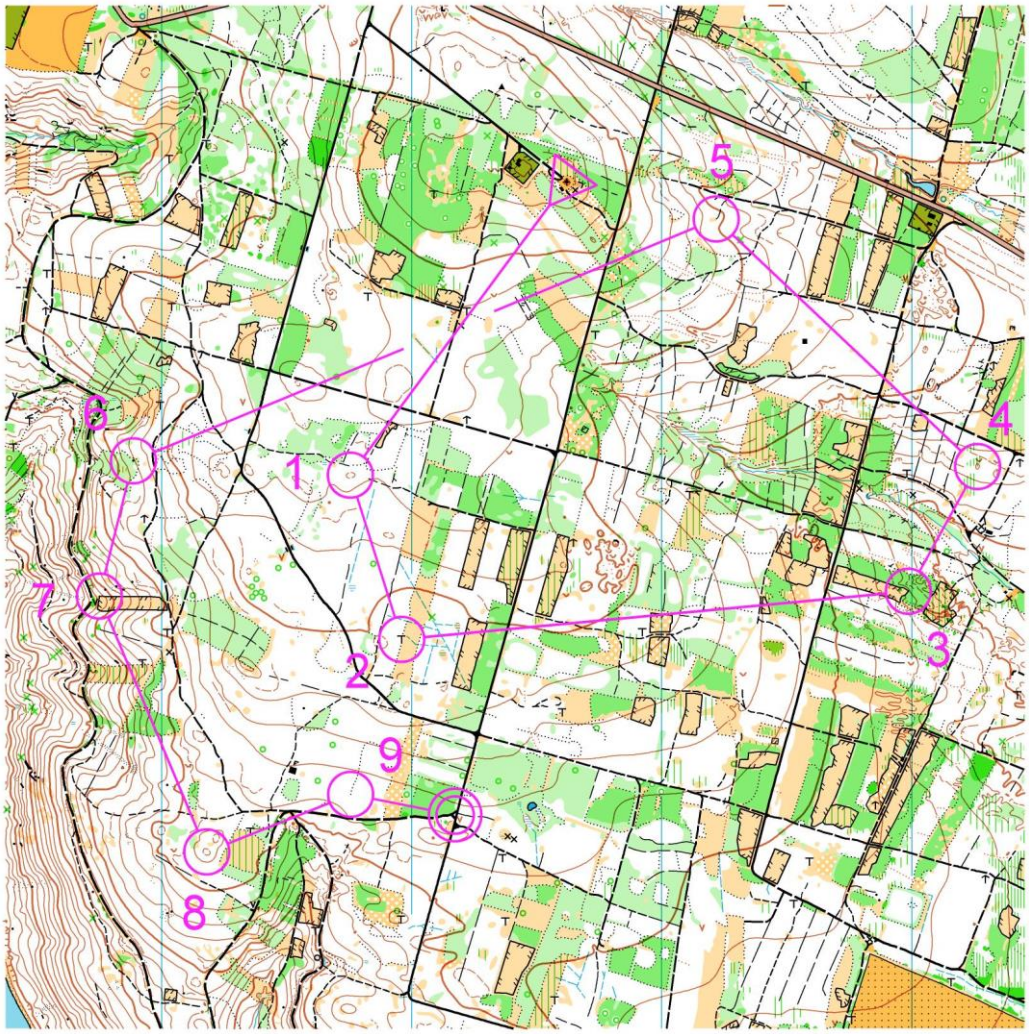

Odhadněte vzdálenost mezi kontrolami.

Babylon, 1 : 15 000, ekvidistance 5 m

postup	S–1	1–2	2–3	3–4	4–5	5–6	6–7	7–8	8–9	9–C
vzdálenost										

2. Přiřaďte liniím na mapách odpovídající profily.

Babylon, 1 : 15 000, ekvidistance 5 m

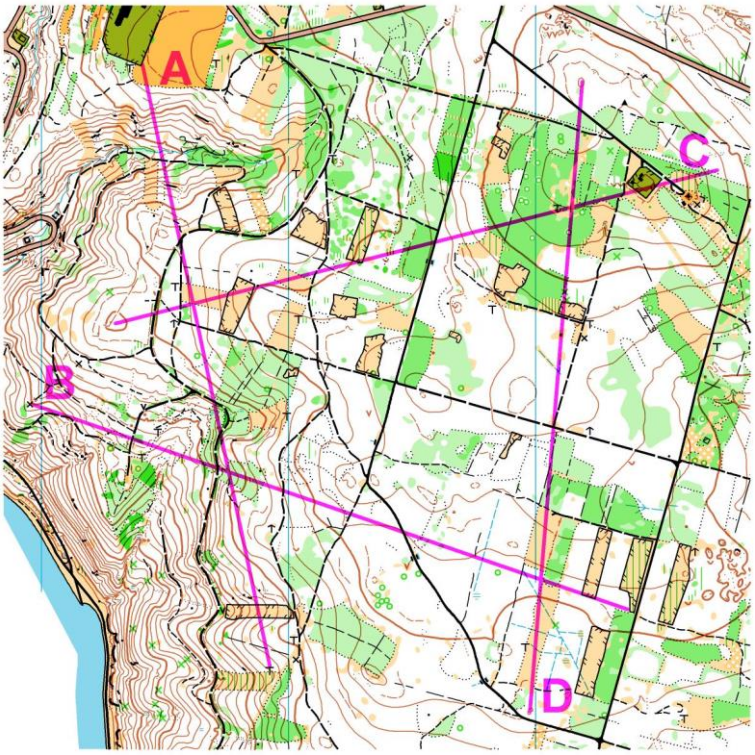

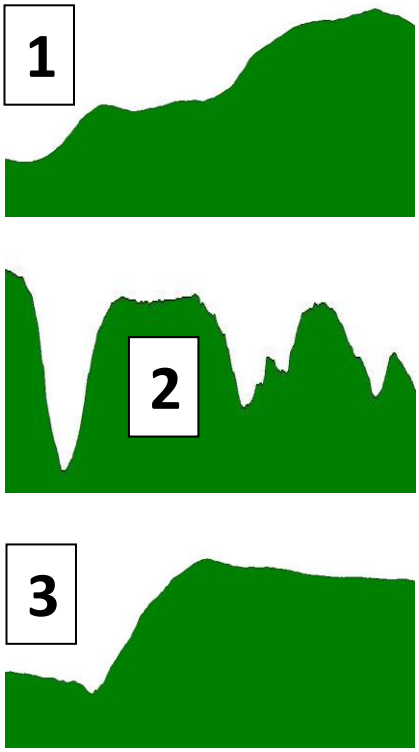

linie	A	B	C	D
profil				

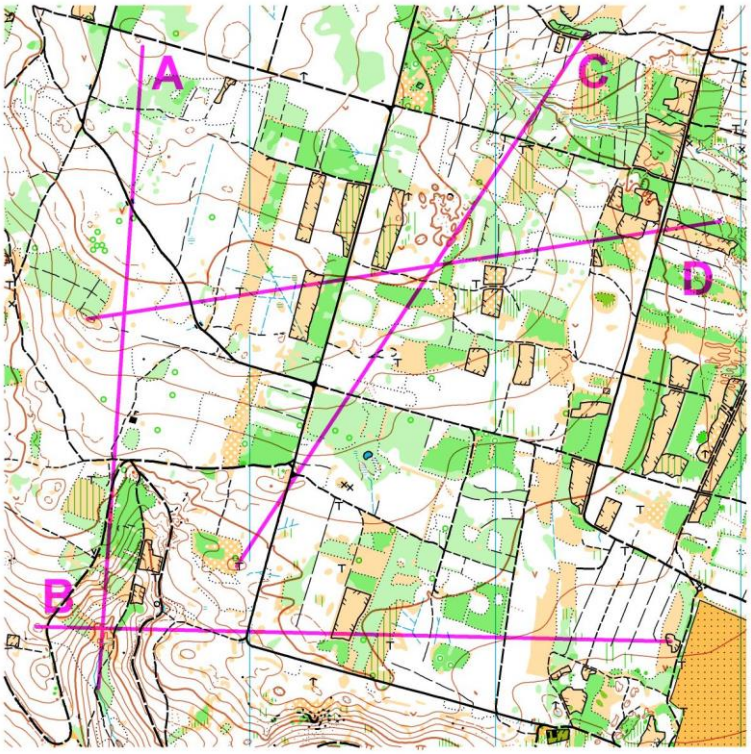

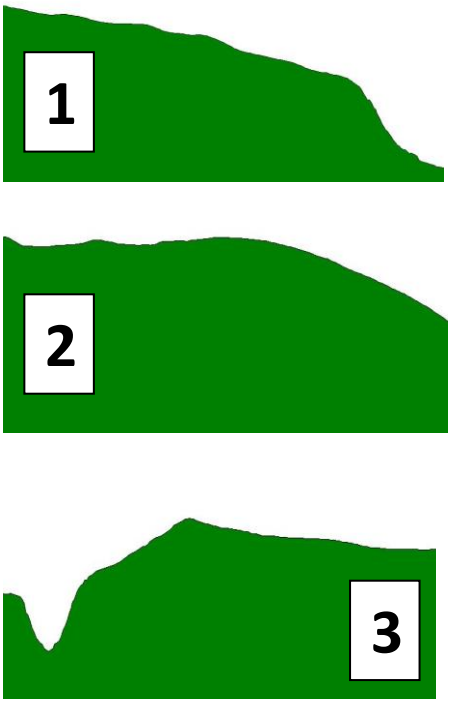

linie	A	B	C	D
profil				

3.

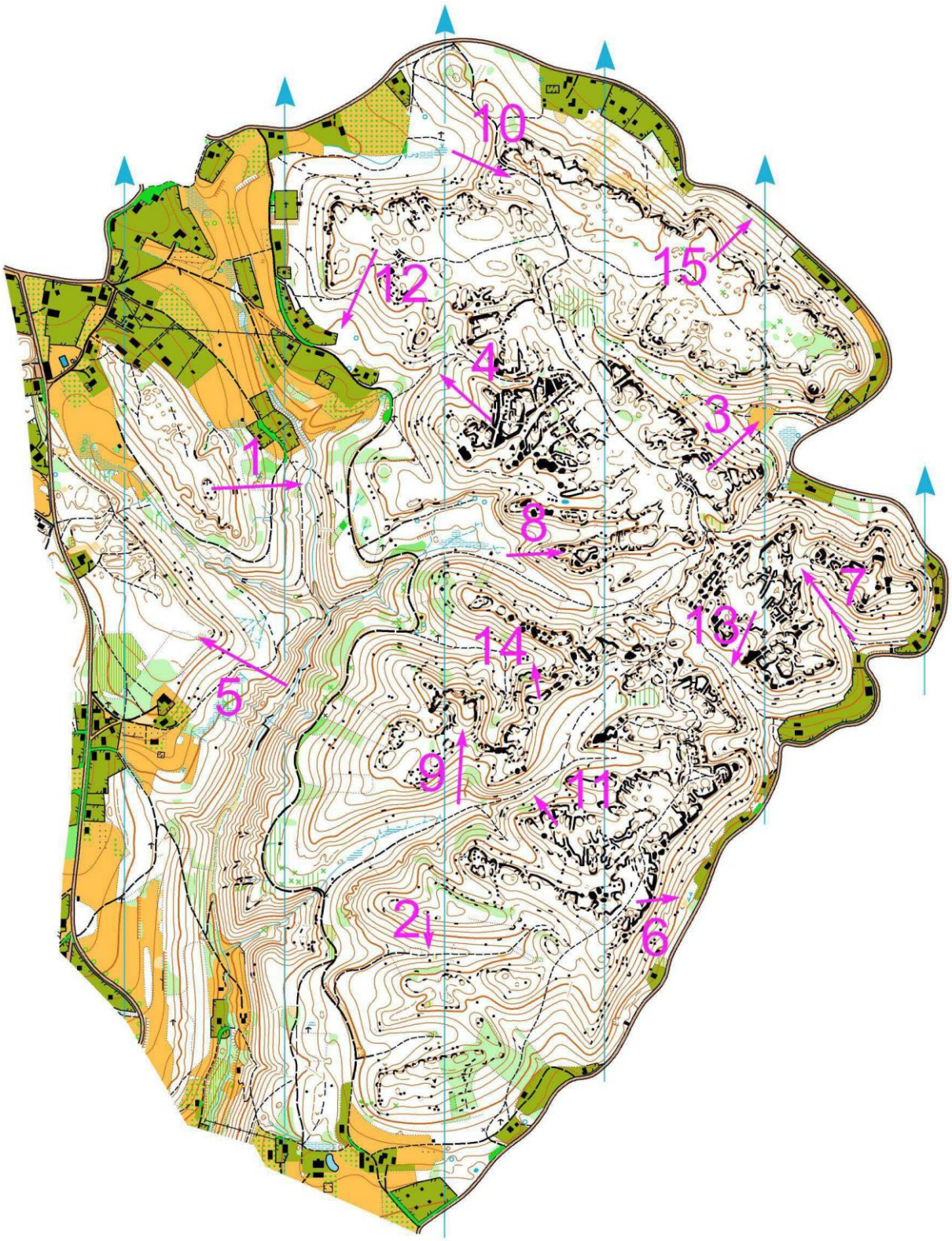

Určete, kterým směrem ukazují šipky (D = dolů, N = nahoru) a světovým směrem (S = sever, SV = severovýchod, V = východ, JV = jihovýchod, J = jih, JZ = jihozápad, Z = západ, SZ = sevorozápad).

Drábovna, 1 : 10 000, ekvidistance 5 m

4. Poznej mapové značky.

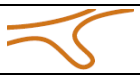			
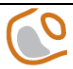		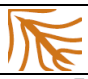	
		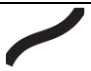	
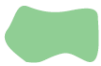		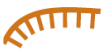	
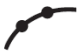		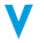	
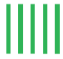		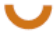	
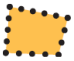		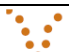	
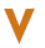			
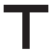		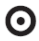	
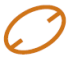		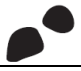	

5. Poznej mapové piktogramy (popisy kontrol).

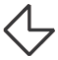		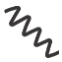	
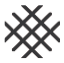		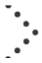	
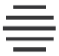		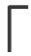	
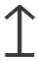		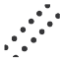	
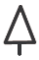		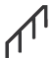	
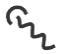		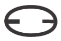	
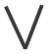		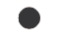	
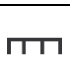		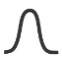	
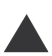		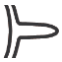	
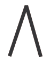		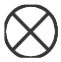	